# Der Eismann ist da!

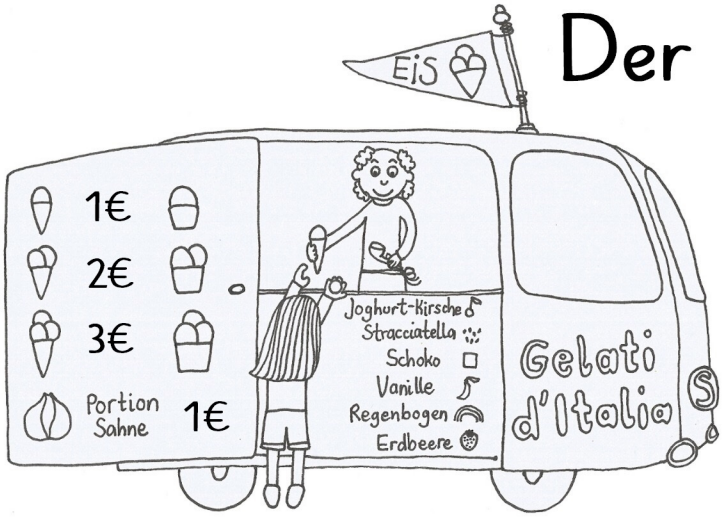

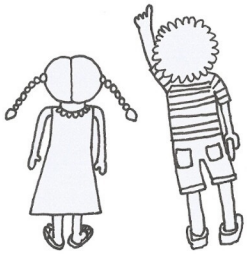

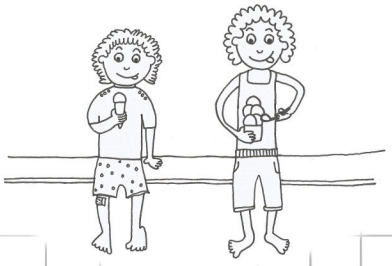

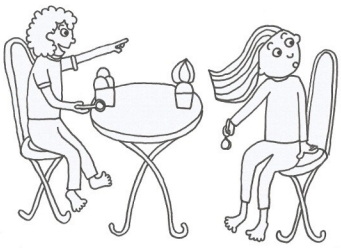

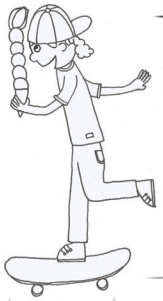

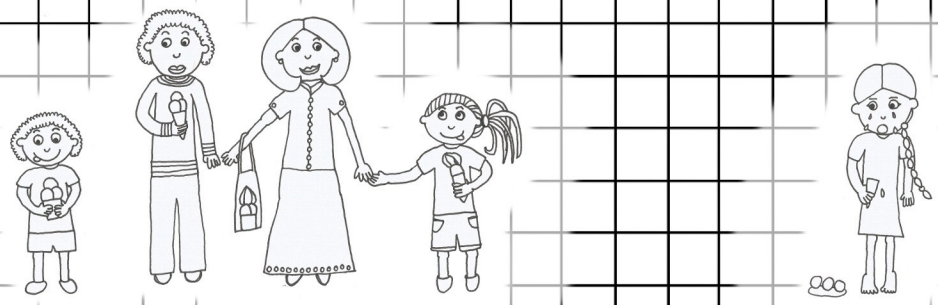

Schaue dir die Bilder genau an.
Wie viele Kugeln Eis und wie viele Portionen Sahne haben die Leute?
Wie viel müssen sie bezahlen?
Schreibe die Rechnung auf und löse sie.

# Der Eismann ist da!

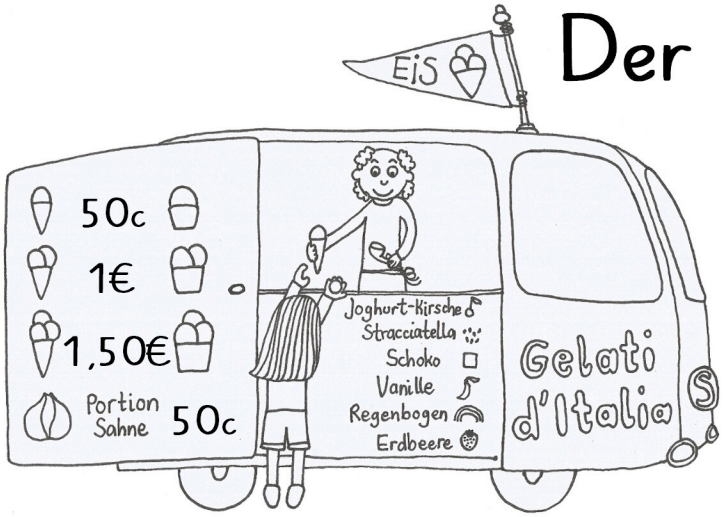

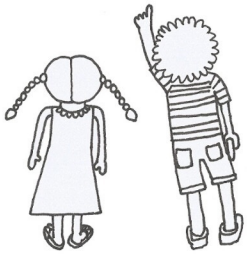

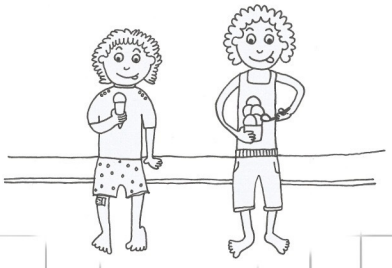

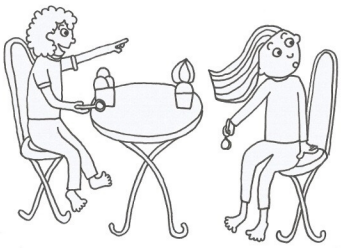

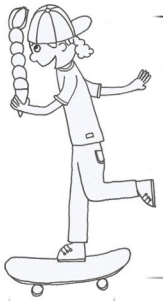

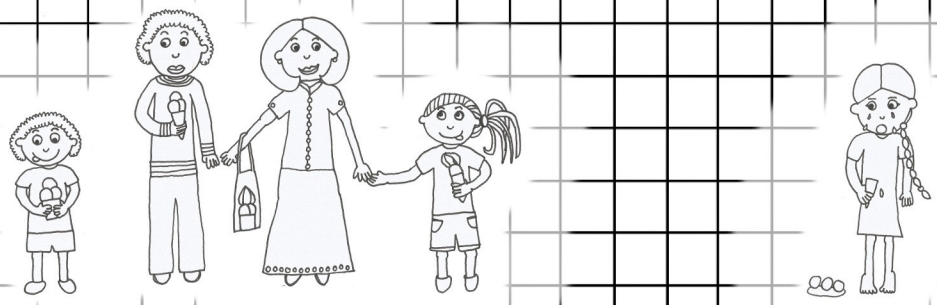

Schaue dir die Bilder genau an.
Wie viele Kugeln Eis und wie viele Portionen Sahne haben die Leute?
Wie viel müssen sie bezahlen?
Schreibe die Rechnung auf und löse sie.

# Der Eismann ist da!

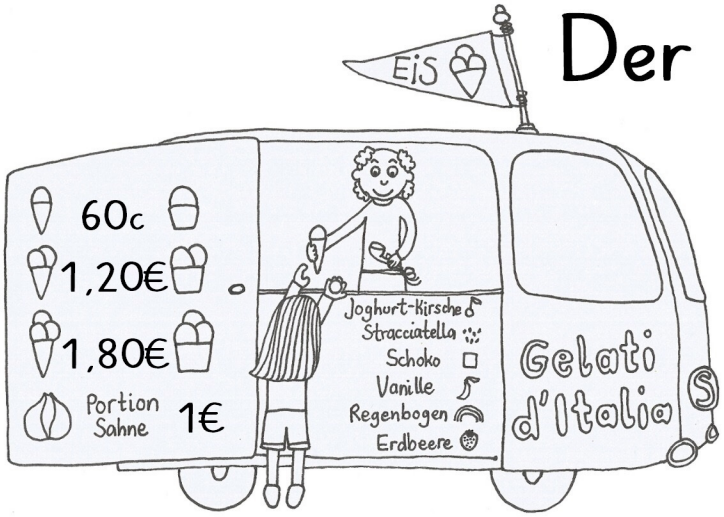

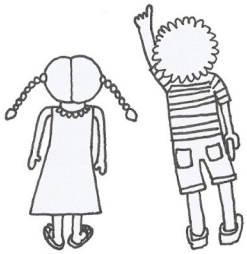

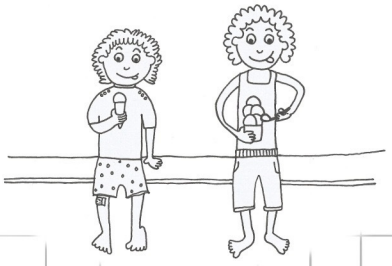

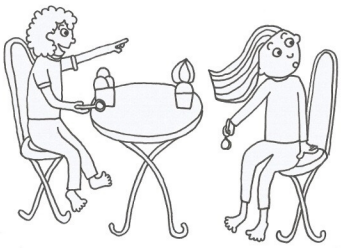

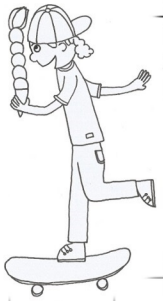

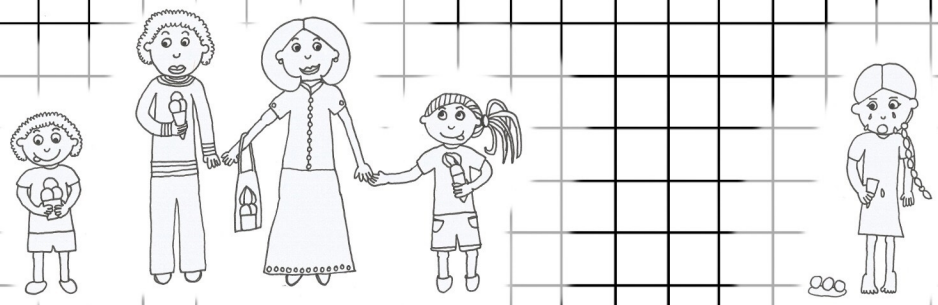

Schaue dir die Bilder genau an.
Wie viele Kugeln Eis und wie viele Portionen Sahne haben die Leute?
Wie viel müssen sie bezahlen?
Schreibe die Rechnung auf und löse sie.

# Der Eismann ist da!

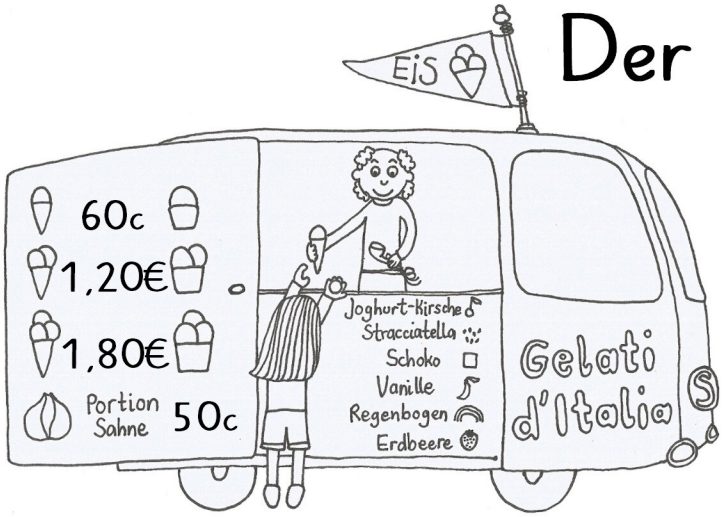

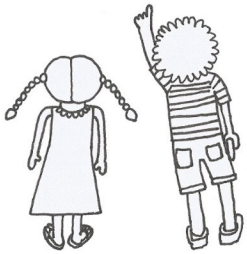

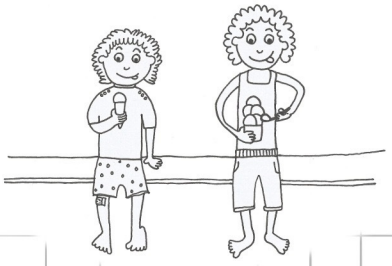

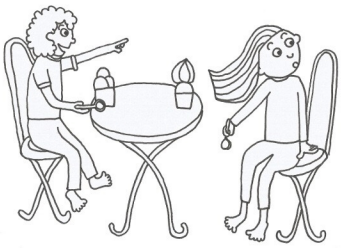

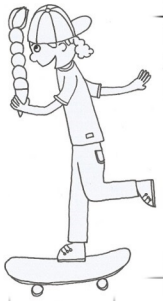

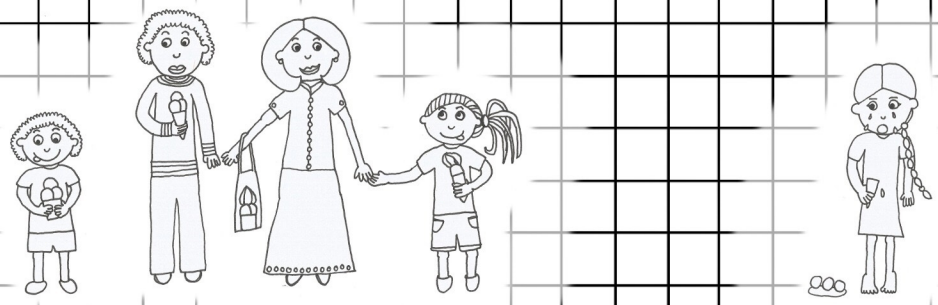

Schaue dir die Bilder genau an.
Wie viele Kugeln Eis und wie viele Portionen Sahne haben die Leute?
Wie viel müssen sie bezahlen?
Schreibe die Rechnung auf und löse sie.