Vorgänger Zahl Nachfolger

1.

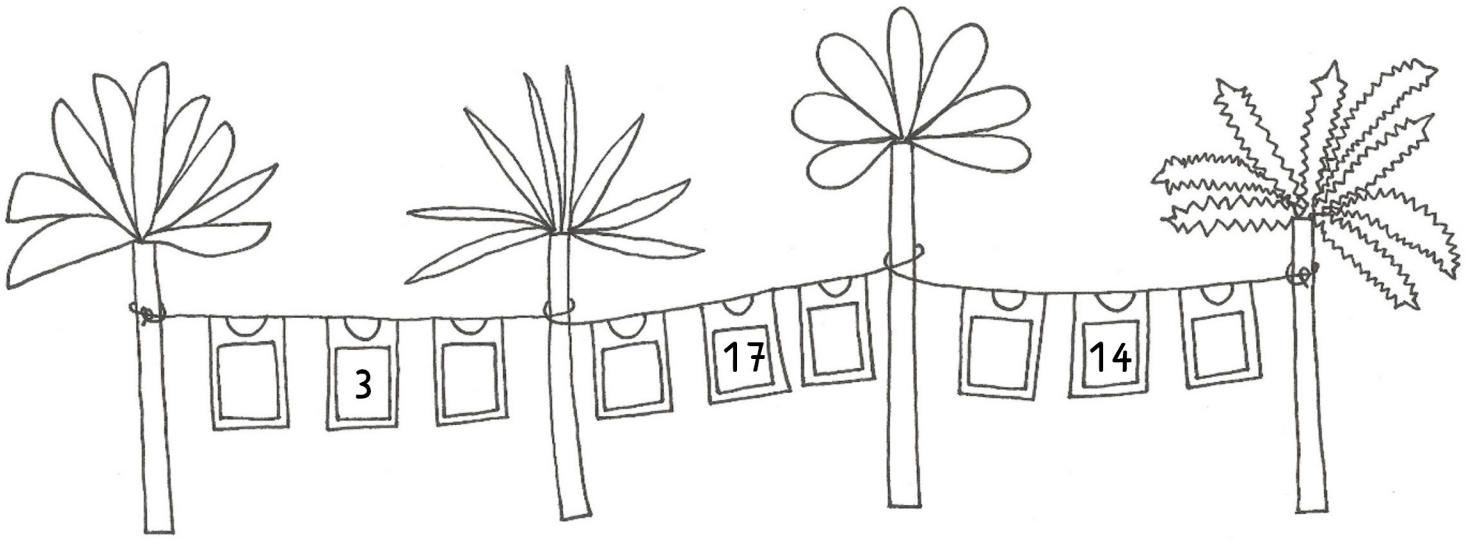

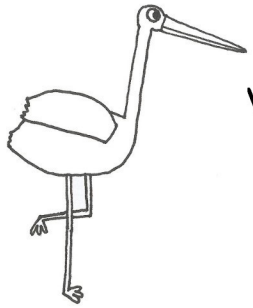

Schreibe Vorgänger und Nachfolger in die leeren Kästchen.

Vorgänger Zahl Nachfolger

	15	

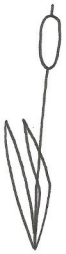

V	Z	N
	19	

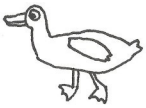

2. Die Frösche hatten großen Hunger. Sie haben manche Zahlen, deren Vorgänger oder Nachfolger gefressen. Welche sind es? Schreibe sie auf.

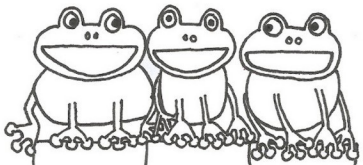

	2	
7		
	13	
		6
18		

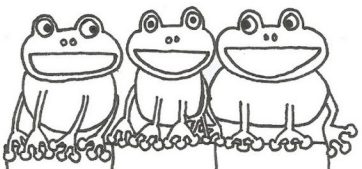

		4
	9	
15		
		20
11		

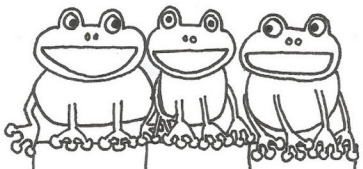

	1	
		19
3		
16		
		12

Vorgänger Zahl Nachfolger

1.

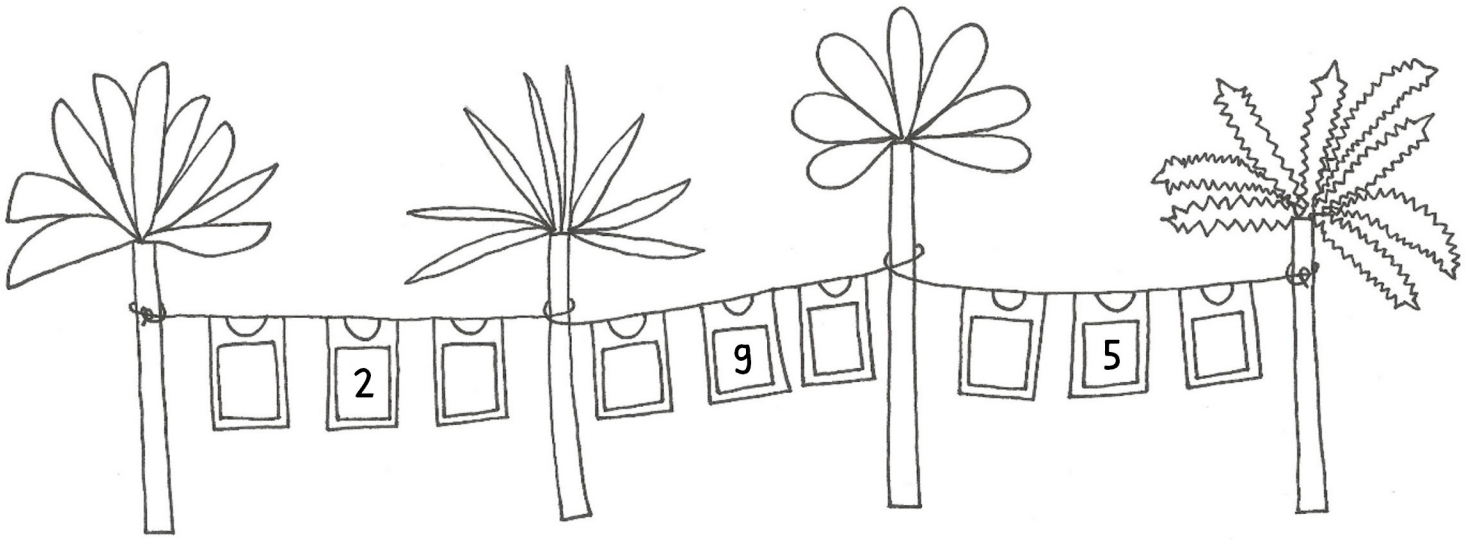

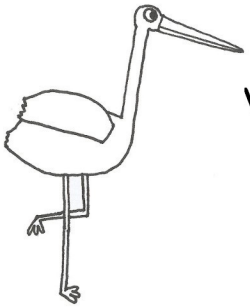

Schreibe Vorgänger und Nachfolger in die leeren Kästchen.

Vorgänger Zahl Nachfolger

	4	

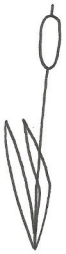

V	Z	N
	8	

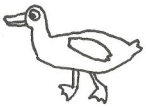

2. Die Frösche hatten großen Hunger. Sie haben manche Zahlen, deren Vorgänger oder Nachfolger gefressen. Welche sind es? Schreibe sie auf.

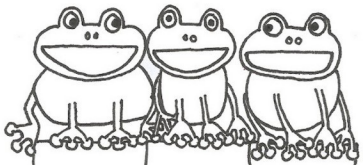

1		
	7	
3		
		7
		6

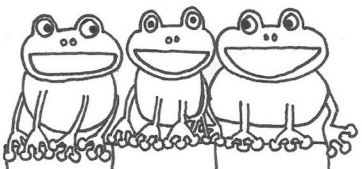

4		
2		
		10
		5
	6	

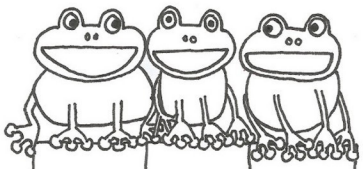

	3	
5		
7		
		2
8		