Einmaleins der 6

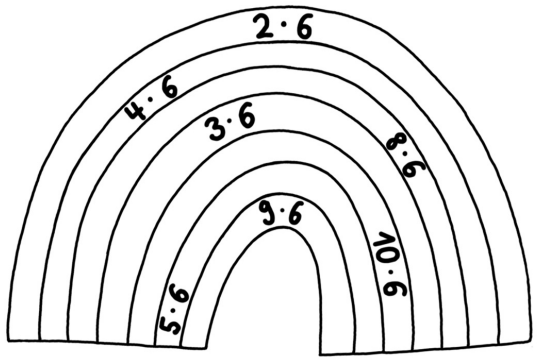

Male an.
12=rot
18=grün
24=orange
30=blau
48=gelb
54=lila
60=hellblau

Seite zum Einkleben ins Heft

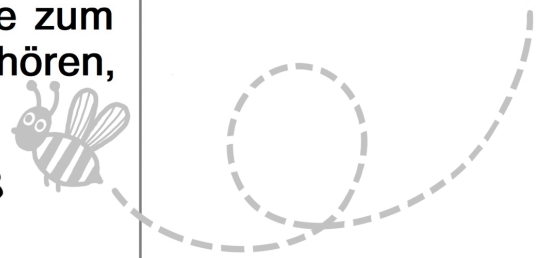

SCHULKATER
www.schulkater.de
Illustrationen Katharina Naem

Welche Blumen gehören zum Einmaleins der 6?
Male sie rosa an.
Male die Blumen, die zum Einmaleins der 5 gehören, blau an.

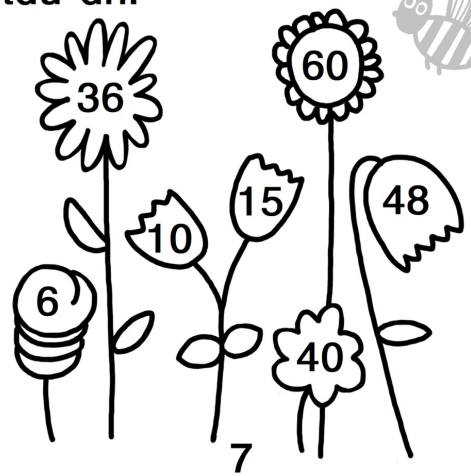

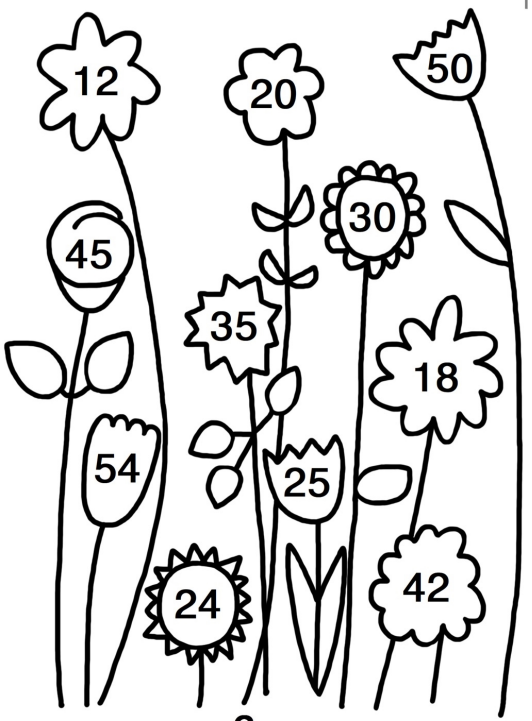

Finde zu jedem Bild eine Plus- und eine Malaufgabe.

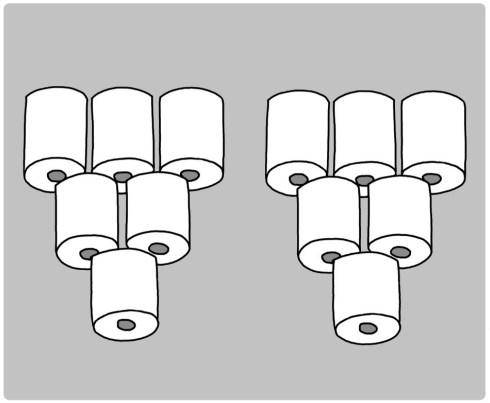

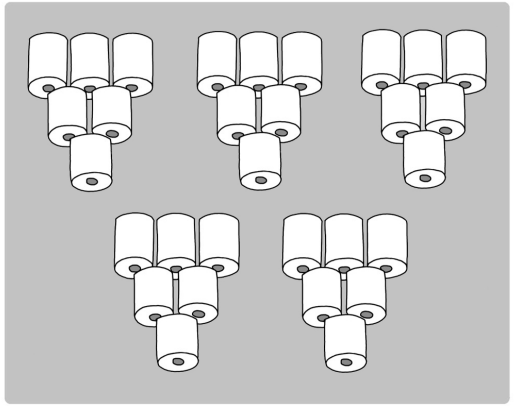

_____

_____

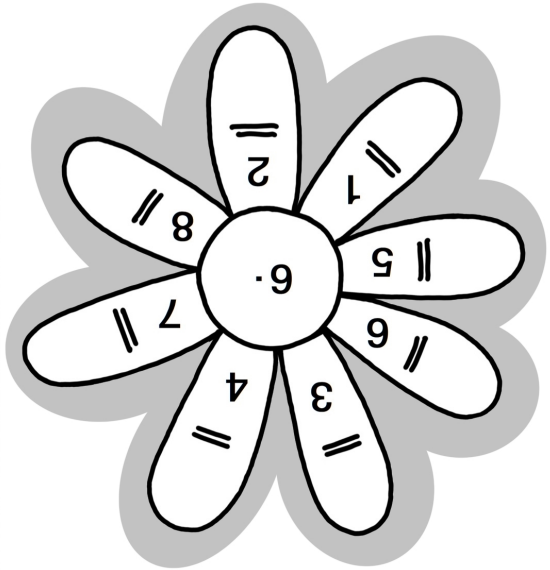

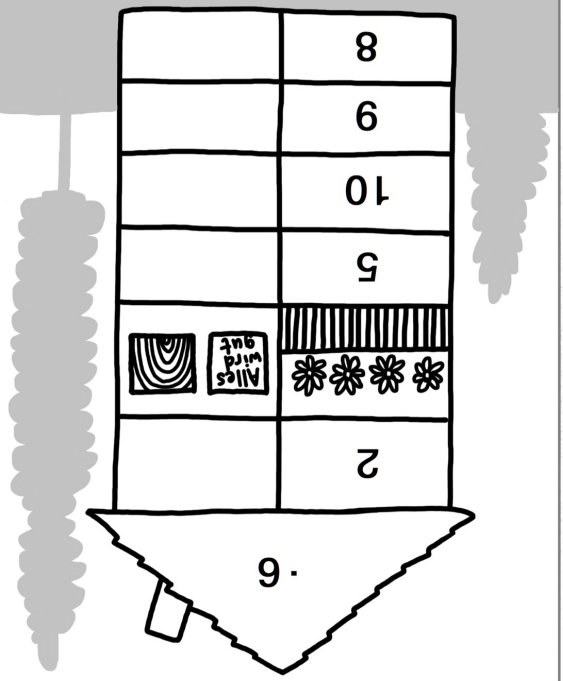

Welche Zahlen fehlen?
Trage sie ein.